Mathématiques	**Symétrie centrale et panneaux de signalisation** - ACTION PEDAGOGIQUE DE PREPARATION AUX ASSR -	**05**

Nom : ..... **Prénom :** ..... **Classe :**		**OBSERVATIONS :**

Exercice 1 : Symétries et panneaux de signalisation

Pour chaque panneau ci-dessous :
- trace en vert les éventuels axes de symétrie ;
- indique l'emplacement du centre de symétrie lorsqu'il existe ;
- écris en dessous sa signification.

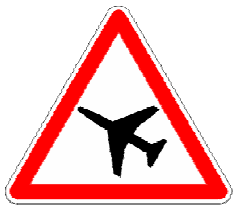	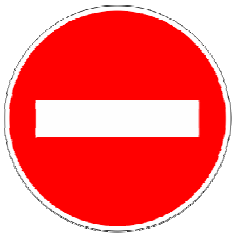	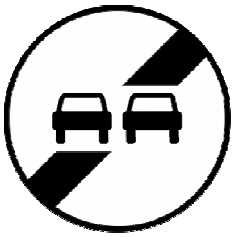	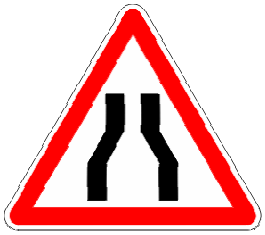	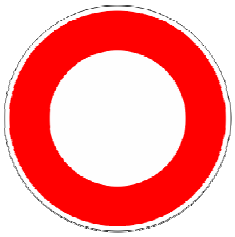
....	....	....	....	....

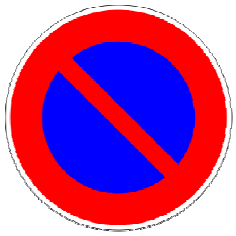	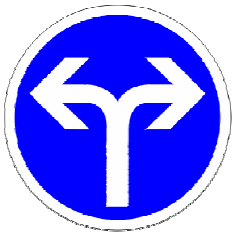	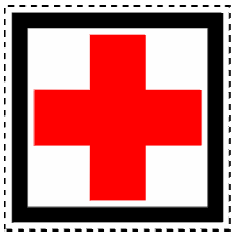	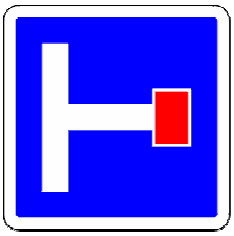	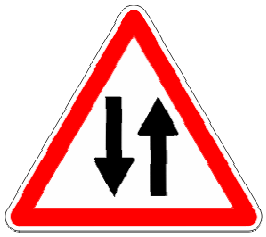
....	....	....	....	....

Exercice 2

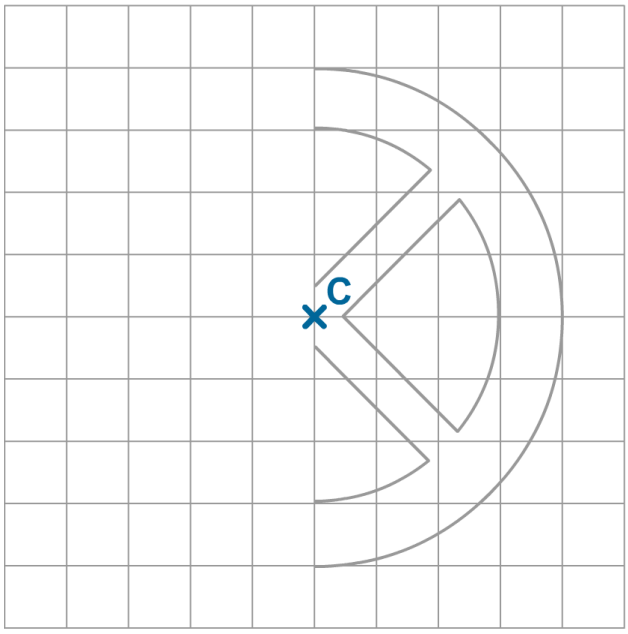

: Constructions de panneaux

a. Complète chacune des figures ci-dessous pour que le point C soit le centre de symétrie de la figure.
b. Colorie chaque panneau obtenu en utilisant les bonnes couleurs !
c. Indique à chaque fois la signification du panneau.

Signification du panneau :
.....
.....

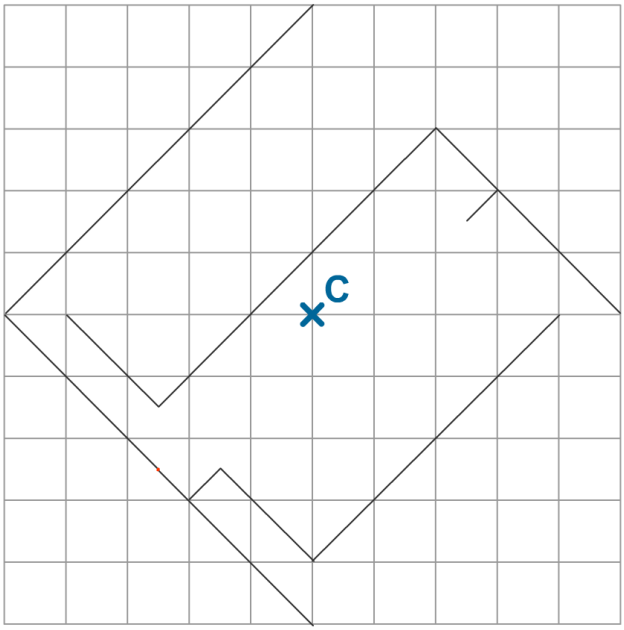

Signification du panneau :
.....
.....

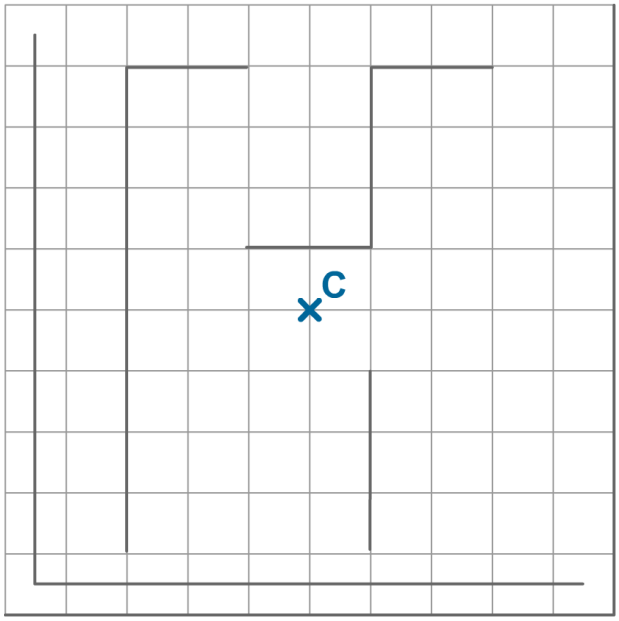

Signification du panneau :
.....
.....

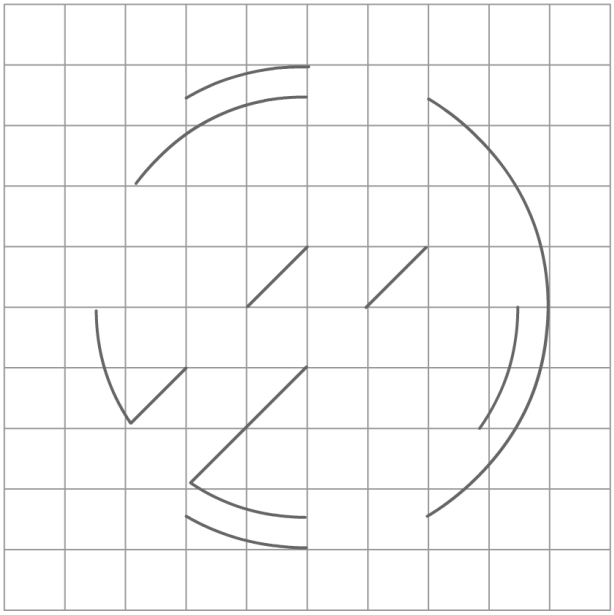

Signification du panneau :
.....
.....

A retenir : Les cinq grandes familles de panneaux

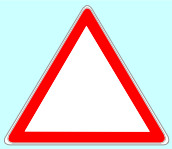	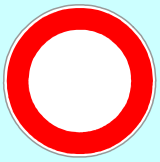	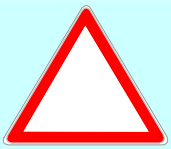	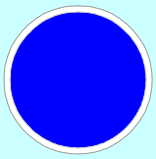	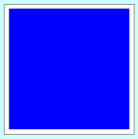
Panneau annonçant un danger	Panneau annonçant une interdiction	Panneau relatif aux intersections ou priorités	Panneau annonçant une obligation	Panneau annonçant une indication